サイコロ計算 4

★次の枠内のサイコロの目を全部足して合計を書いてください

①

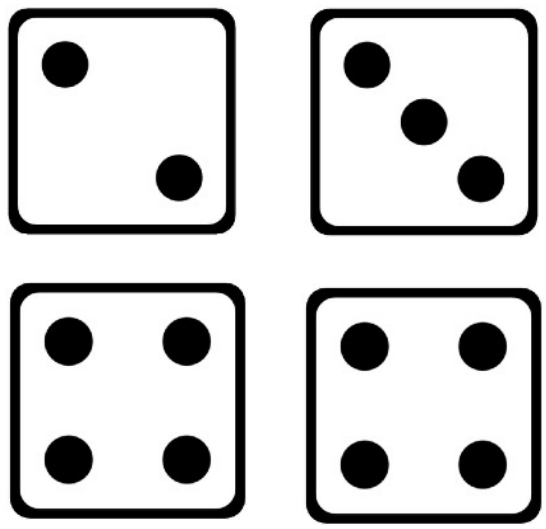

答え

②

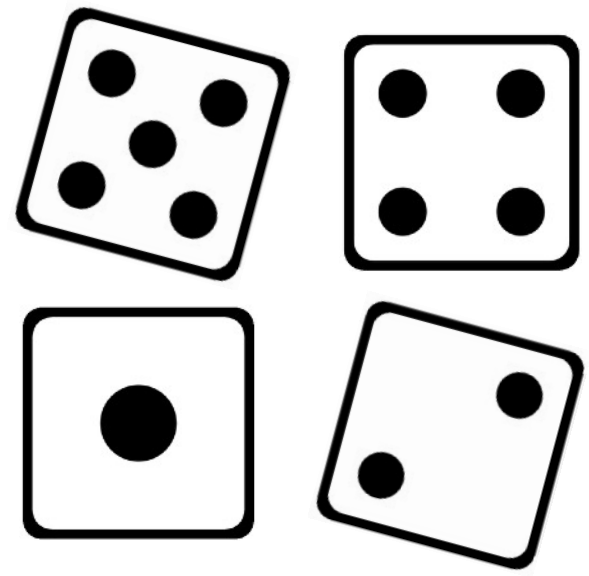

答え

③

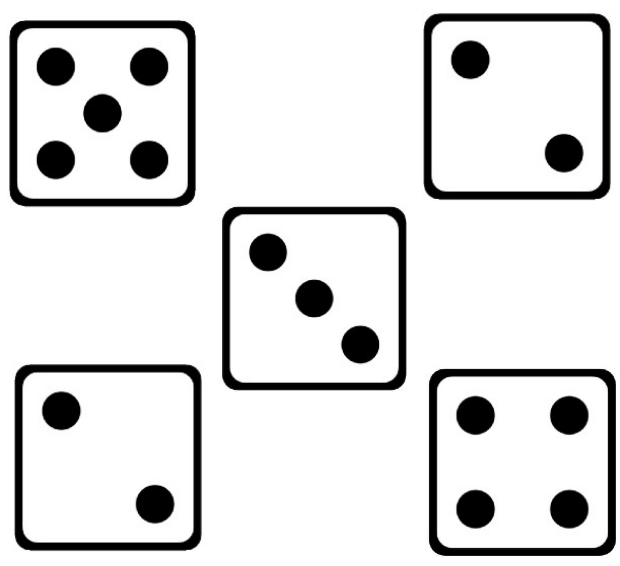

答え

④

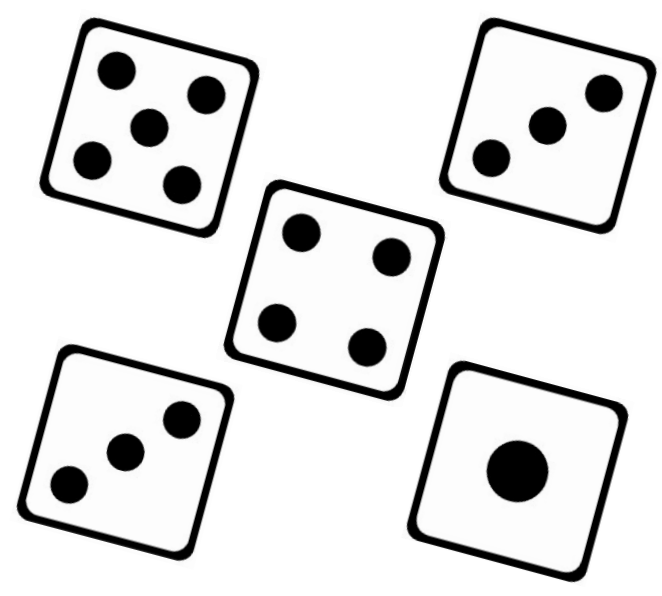

答え

自由欄：

認知症お助け隊
ドングリマツリ
https://kawaguchi-website.jp