時計クイズ ２９

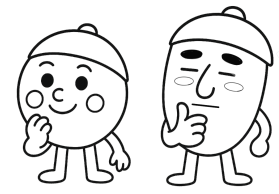

【問１・２】次の時計は**何時何分**ですか。下の答えに記入して下さい。

※「ちょうど」の場合も、分は**「00分」**と書きましょう。

1

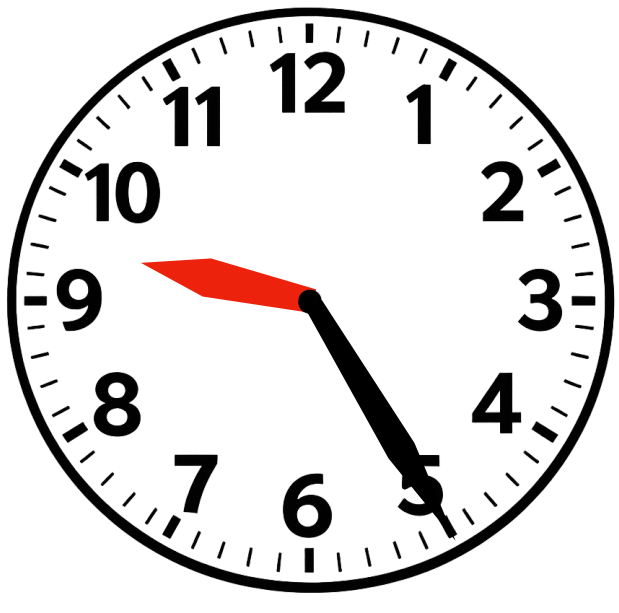

答え　　時　　分

2

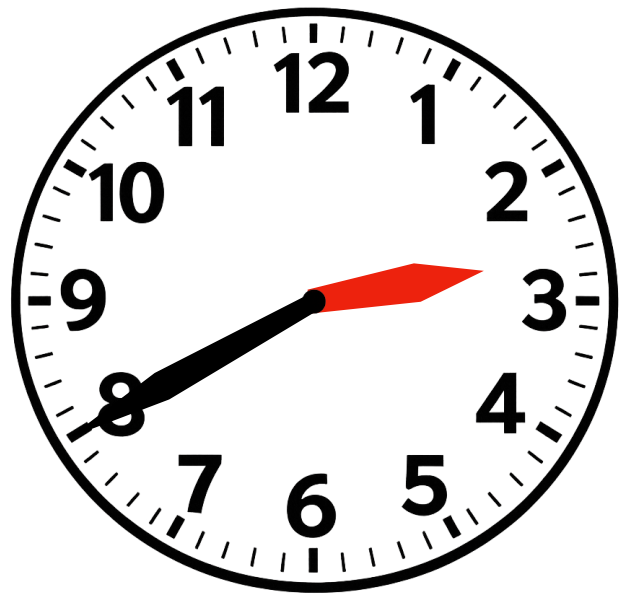

答え　　時　　分

【問３】次の時計の時刻から、**15分後**は何時何分ですか。

3

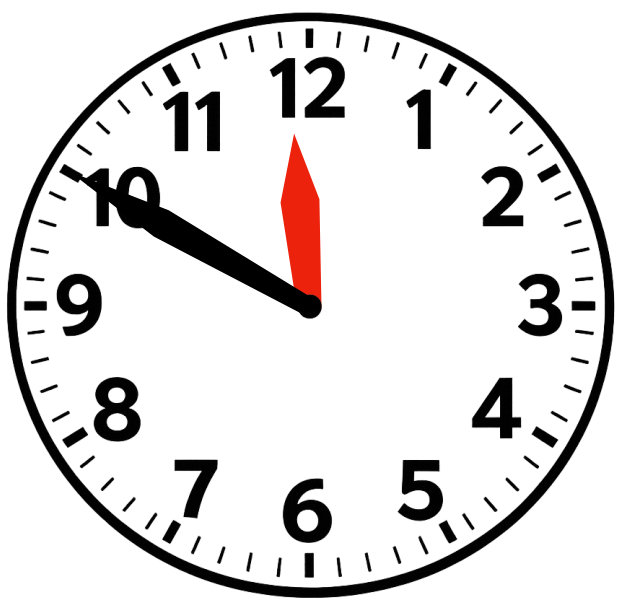

答え　　時　　分

【問４】

4

今の時刻から
15分後は”12時05分”
になります。

では、**もとの時刻は**
何時何分ですか。

答え　　時　　分

【答弾】Ｉ：ｅ　ＳＩ：ｓ　ＩＩＩ：３　ＩＶ：４　Ｖ：２０

↑【解答】は上下を反転させています

笑顔生き生き応援隊
ドングリマツリ
https://kawaguchi-website.jp