お金のクイズ 14

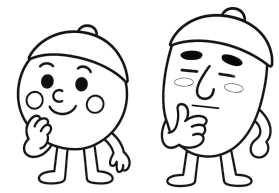

【問題】それぞれのお金について、当てはまるものを選んでください。

1　このお金の合計はどちらが多いでしょう？

①

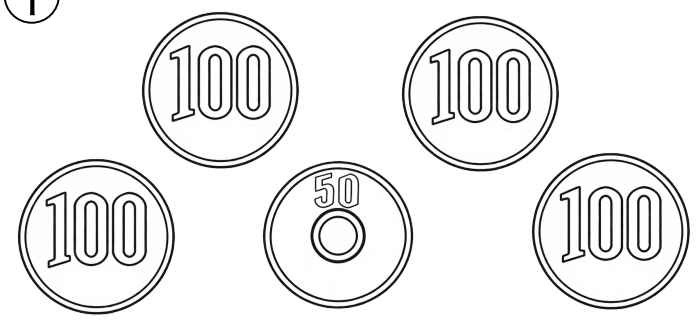

②

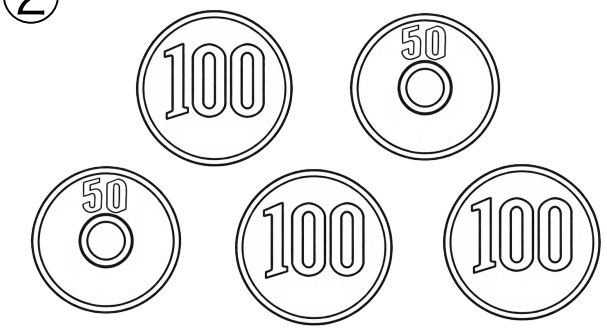

A ①

B ②

C 同じ

2　このお金の合計はどちらが多いでしょう？

①

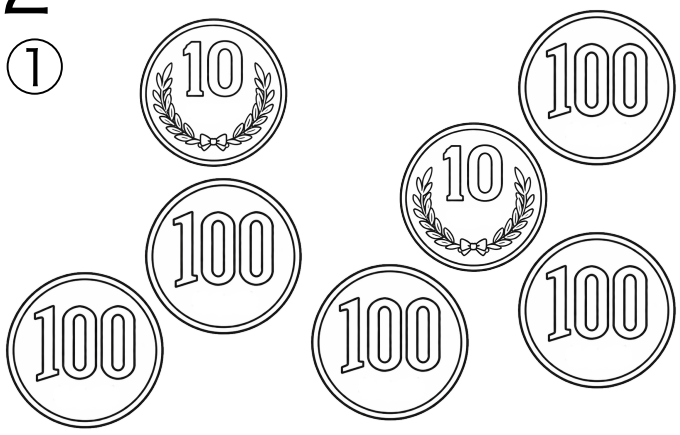

②

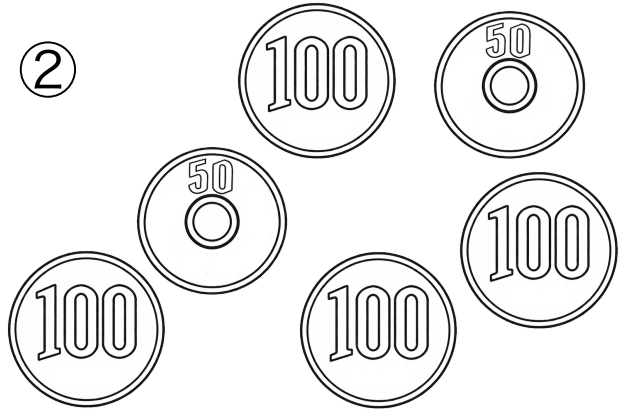

A ①

B ②

C 同じ

3　このお金の合計はどちらが多いでしょう？

①

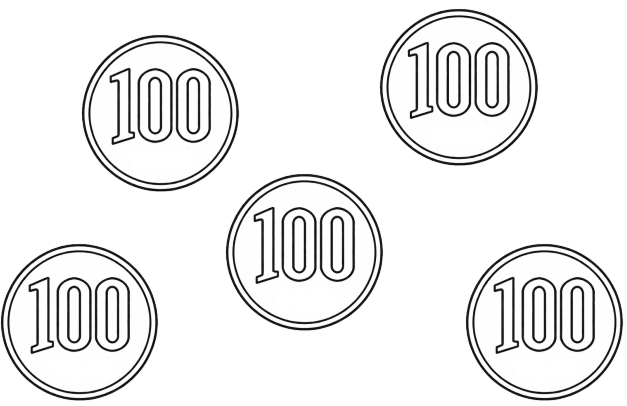

②

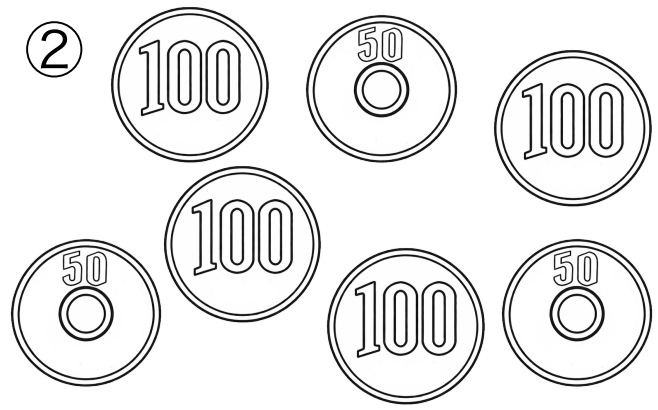

A ①

B ②

C 同じ

4　このお金の合計はどちらが多いでしょう？

①

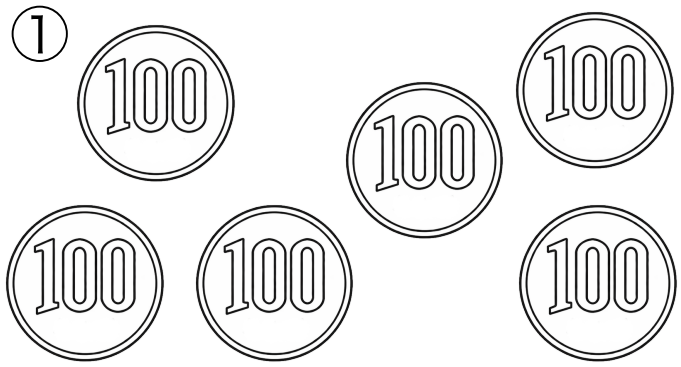

②

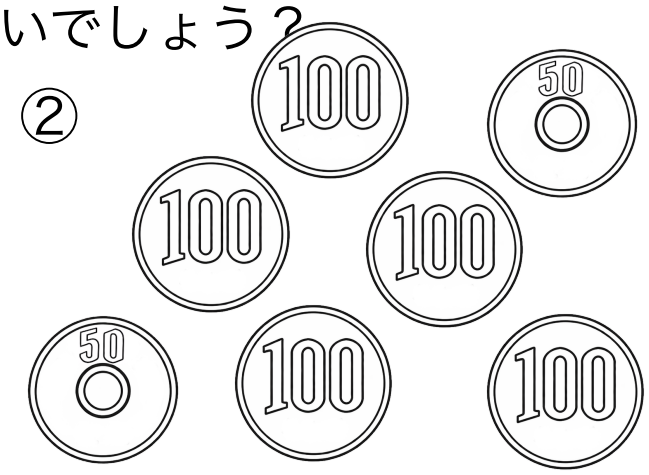

A ①

B ②

C 同じ

ゆっくり考えて取り組みましょう 😄

笑顔生き生き応援隊
ドングリマツリ