お金のクイズ 18

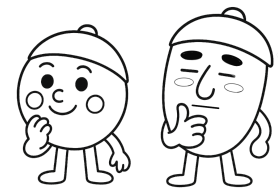

【問題】それぞれお金について、当てはまるものを選んでください。

1

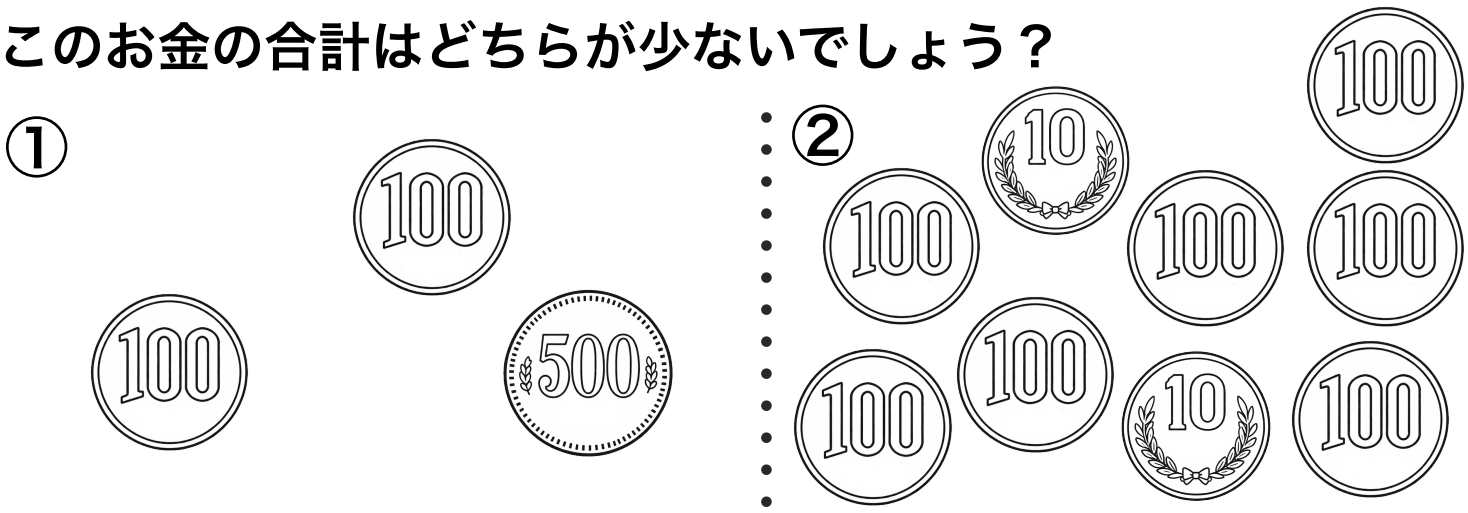

このお金の合計はどちらが少ないでしょう？

A ①
B ②
C 同じ

2

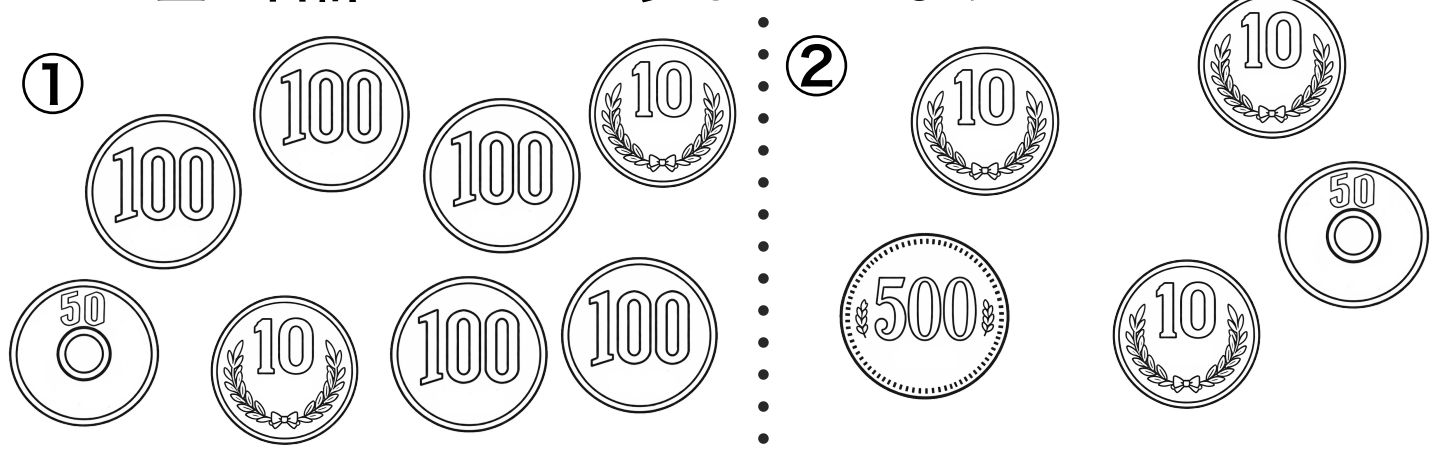

このお金の合計はどちらが少ないでしょう？

A ①
B ②
C 同じ

3

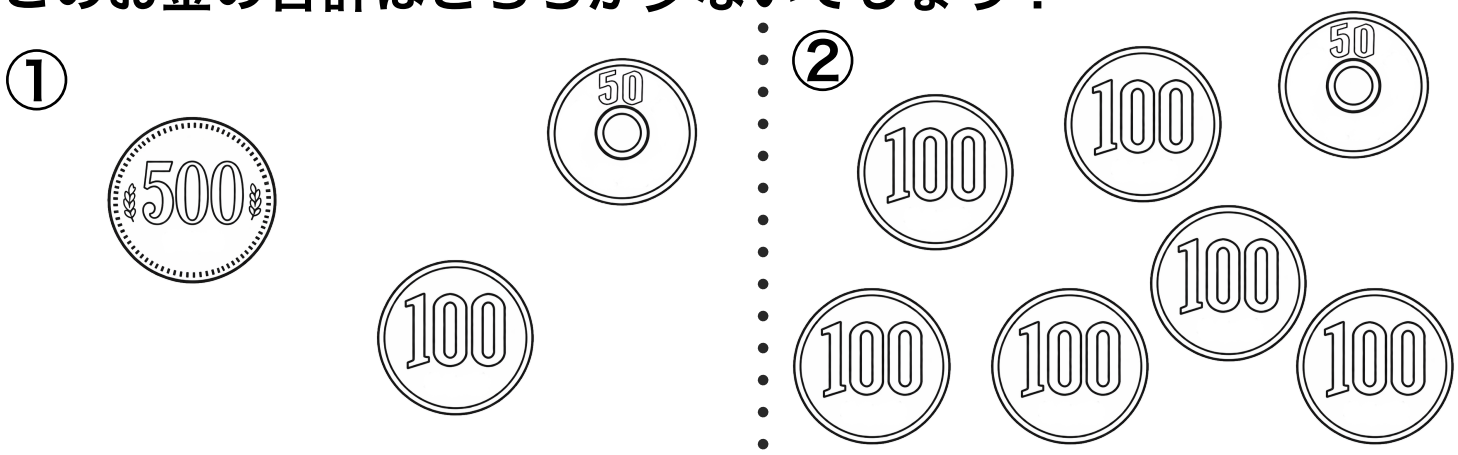

このお金の合計はどちらが少ないでしょう？

A ①
B ②
C 同じ

4

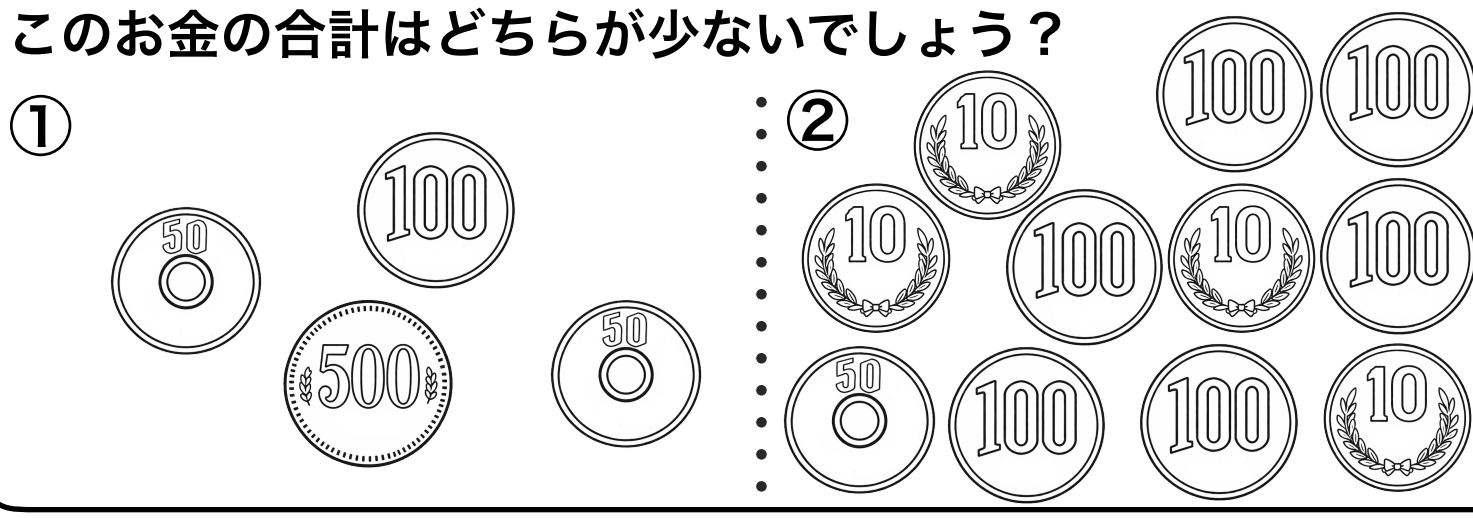

このお金の合計はどちらが少ないでしょう？

A ①
B ②
C 同じ

ゆっくり考えて取り組みましょう 😄

笑顔生き生き応援隊 ドングリマツリ